Урок безопасности дорожного движения

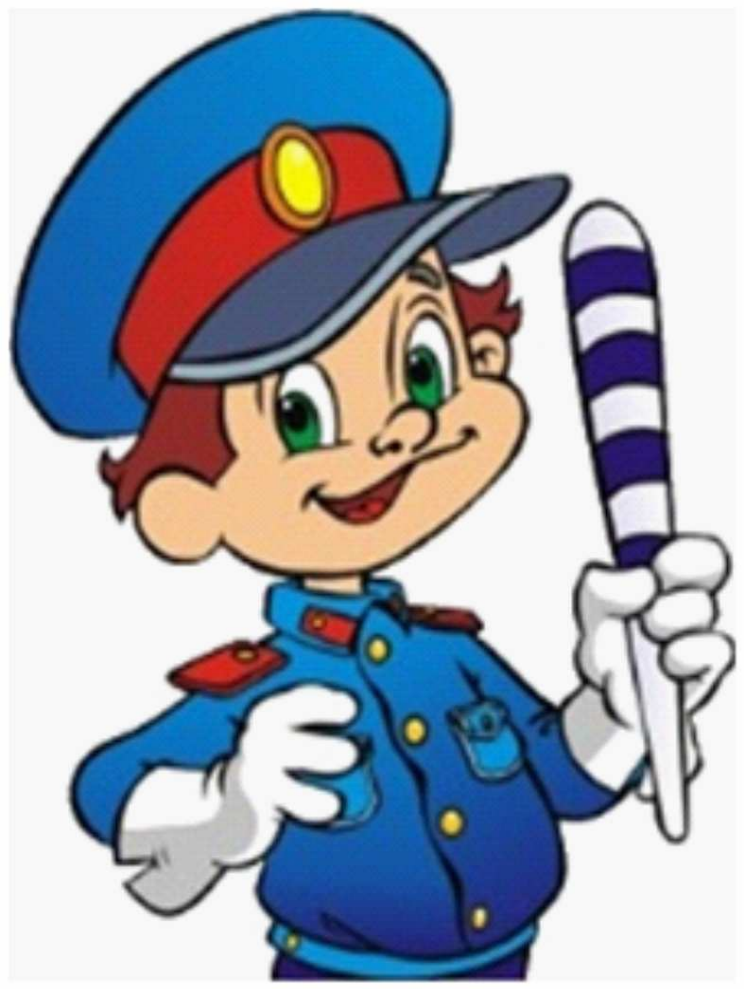

Дорога с односторонним движением

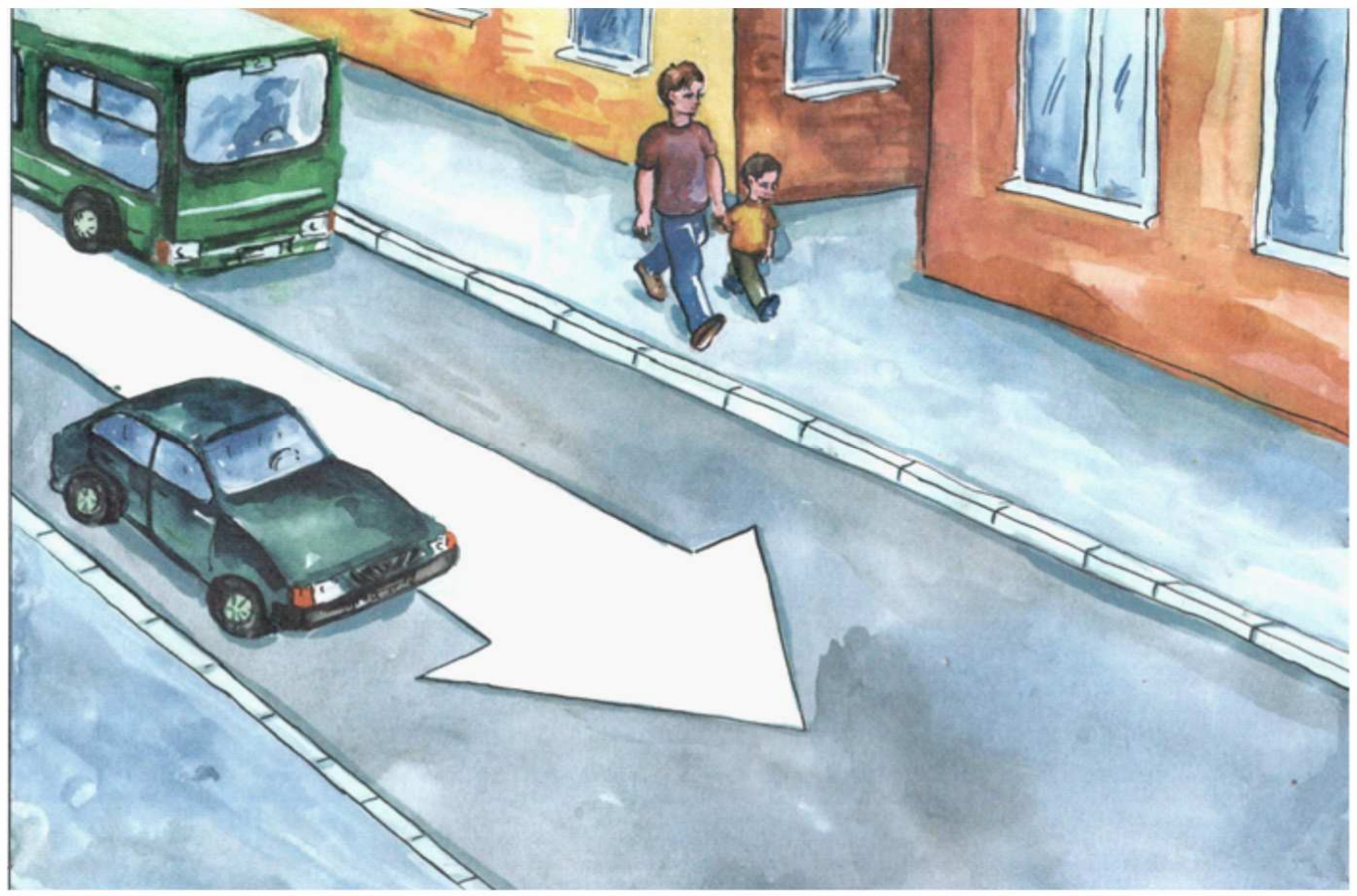

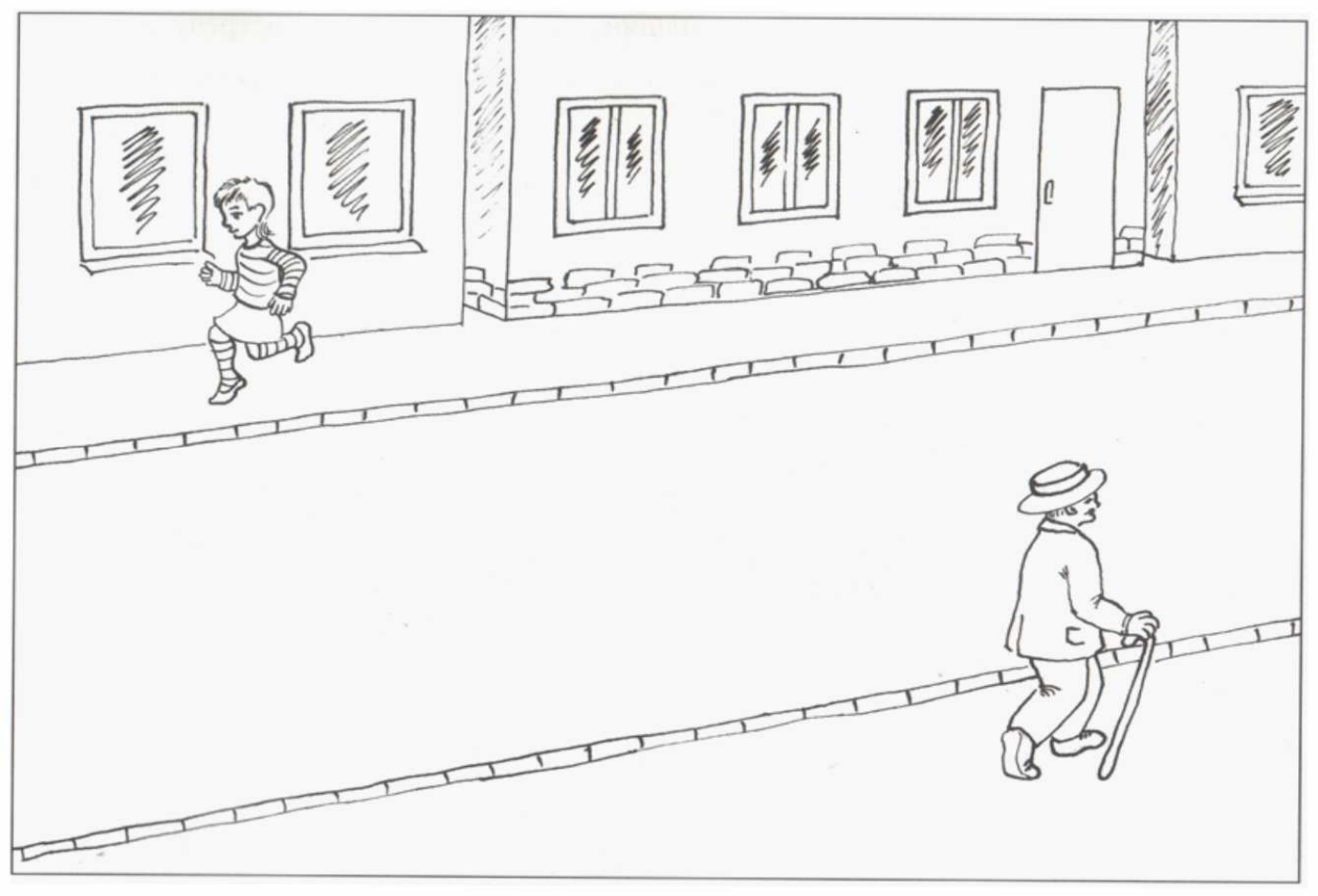

Задание. Нарисуй три машины и покажи как они будут двигаться на дороге с односторонним движением.

Дорога с двусторонним движением

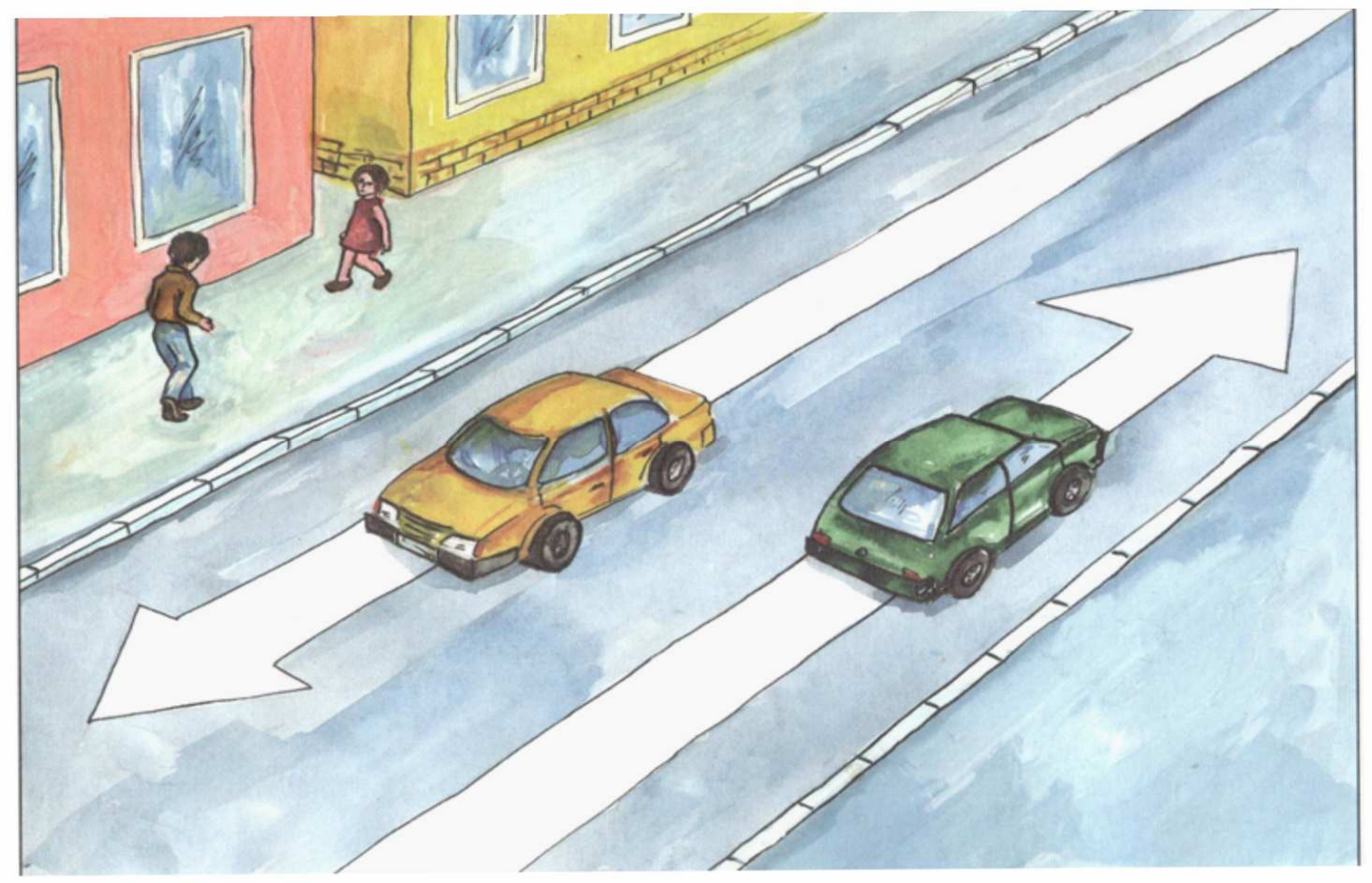

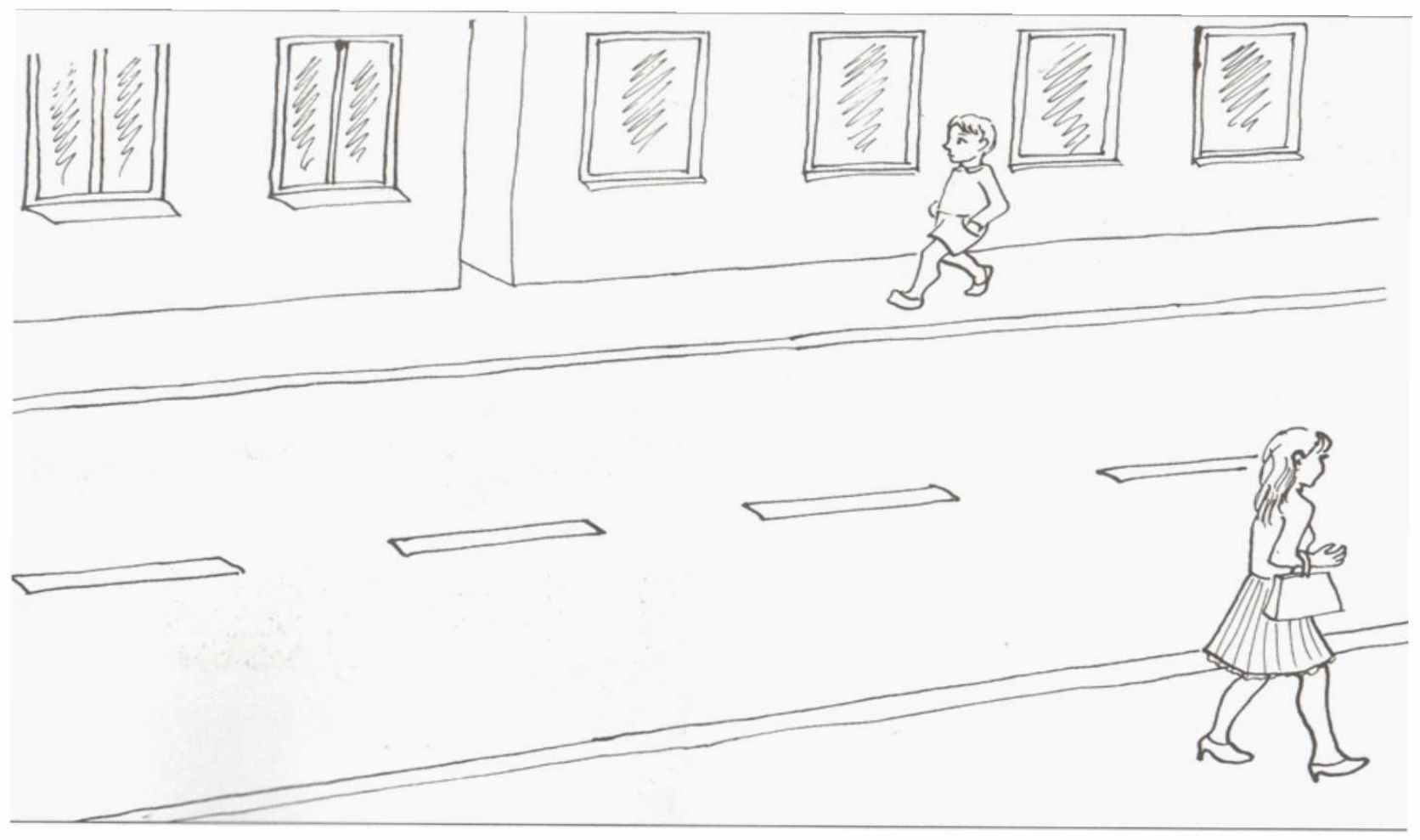

Задание. Нарисуй машины с двусторонним движением и покажи стрелками в какую сторону они едут.

Дорога за городом

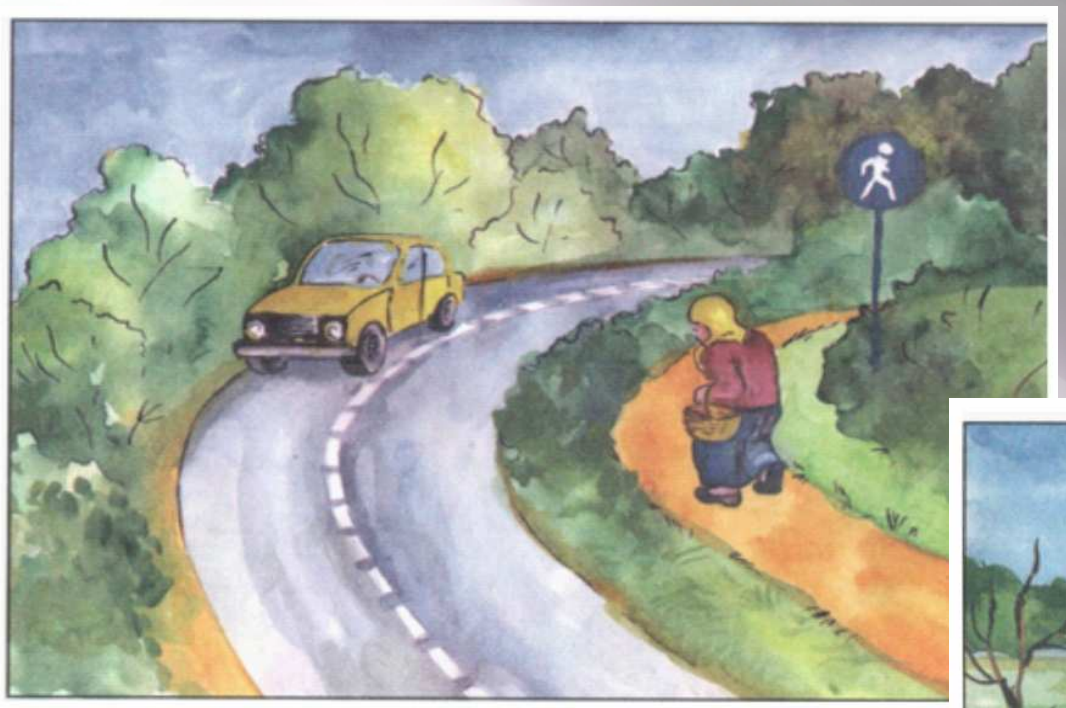

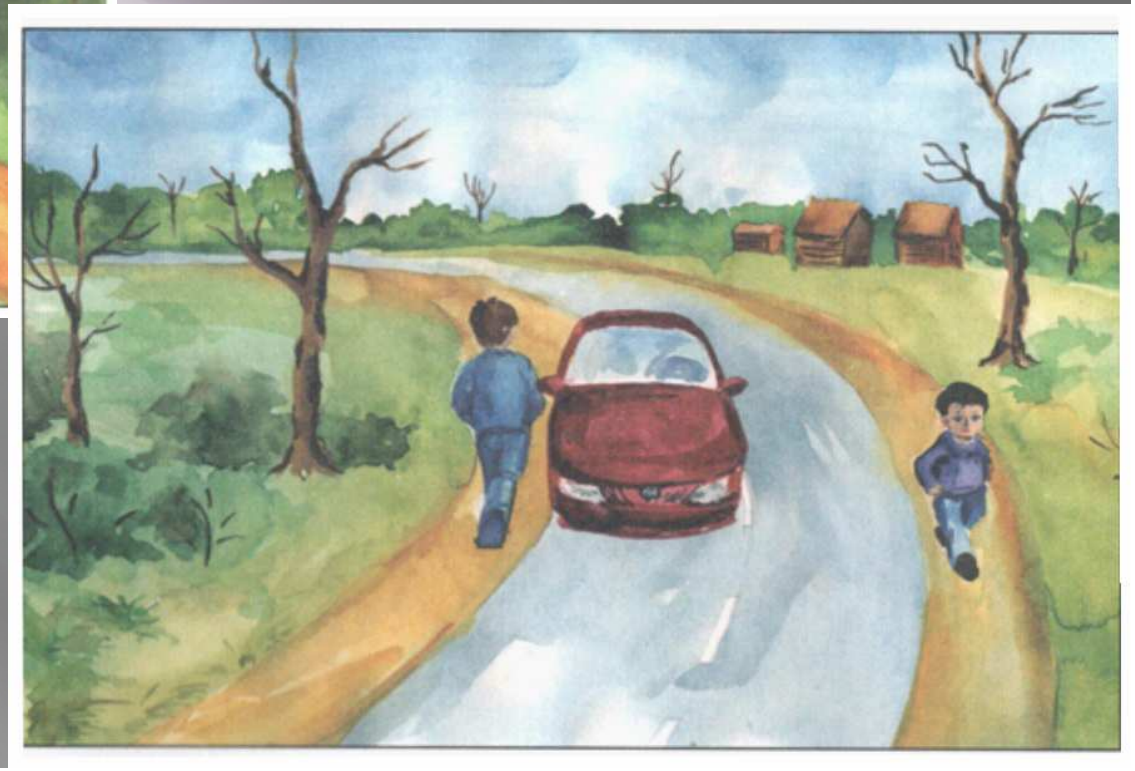

Нарисуй пешехода, который идёт в магазин. Где он должен

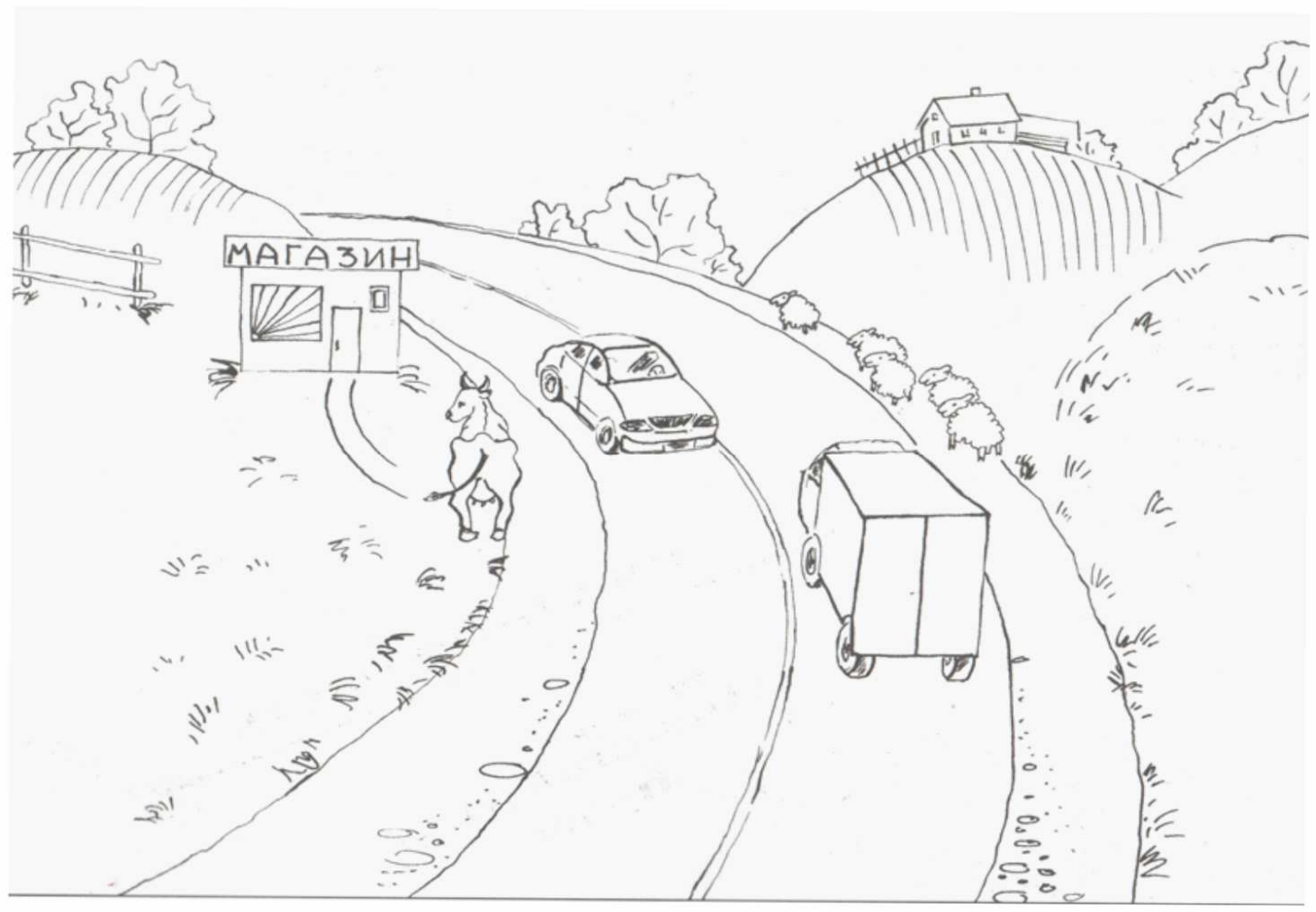

Дорога в городе

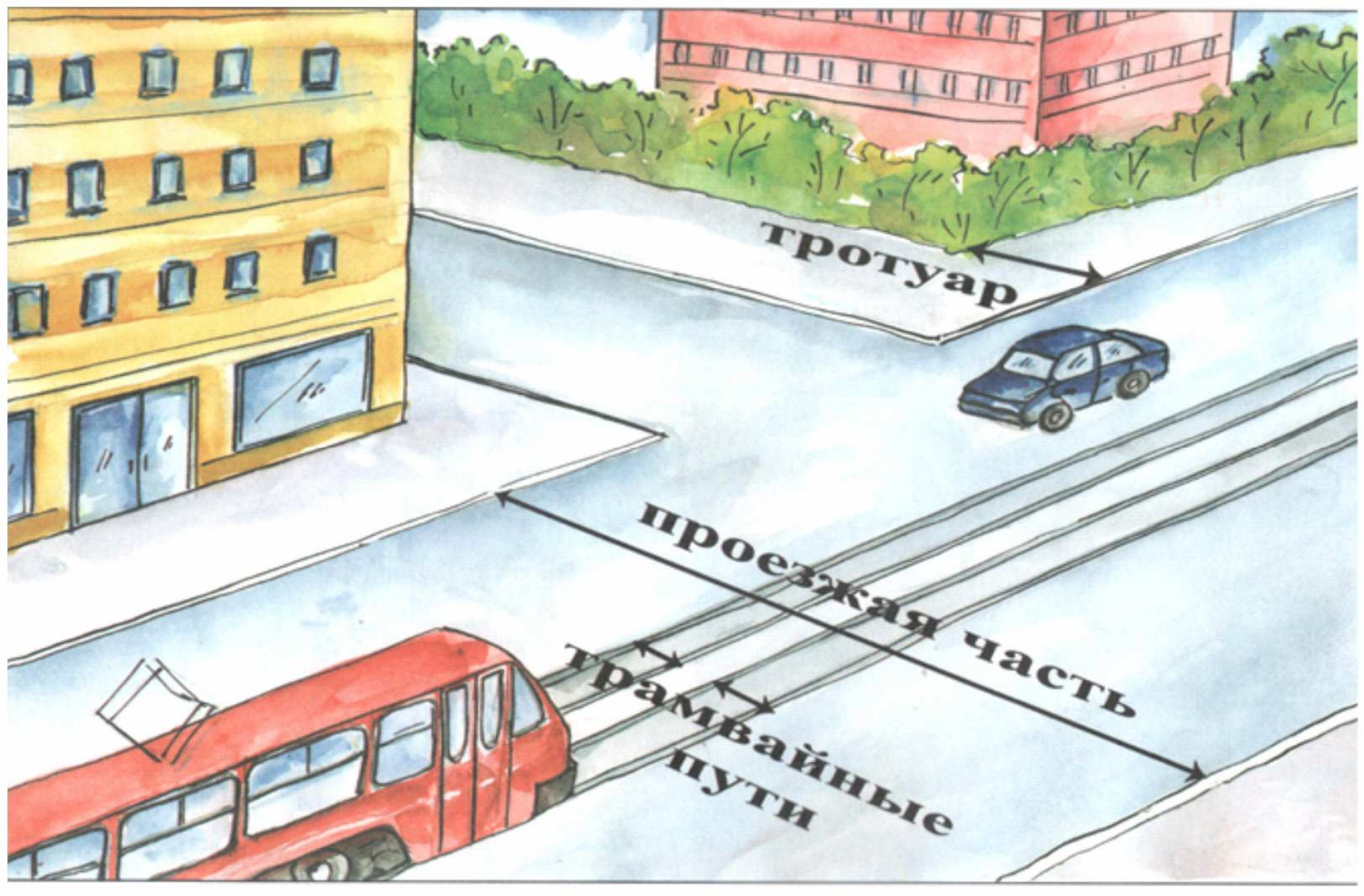

Нарисуй автомобили на проезжей части и пешехода на

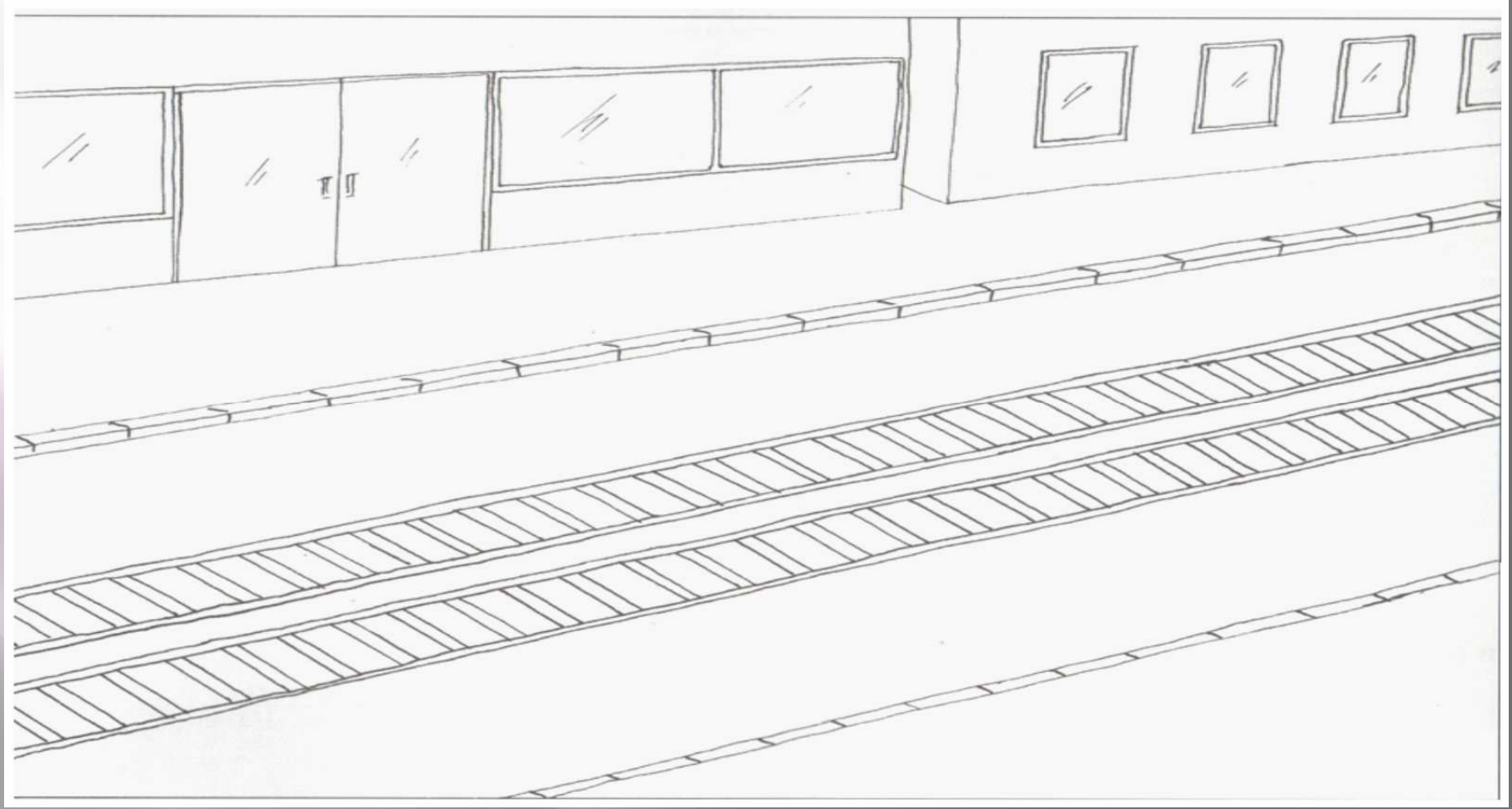

Правила поведения на тротуаре.

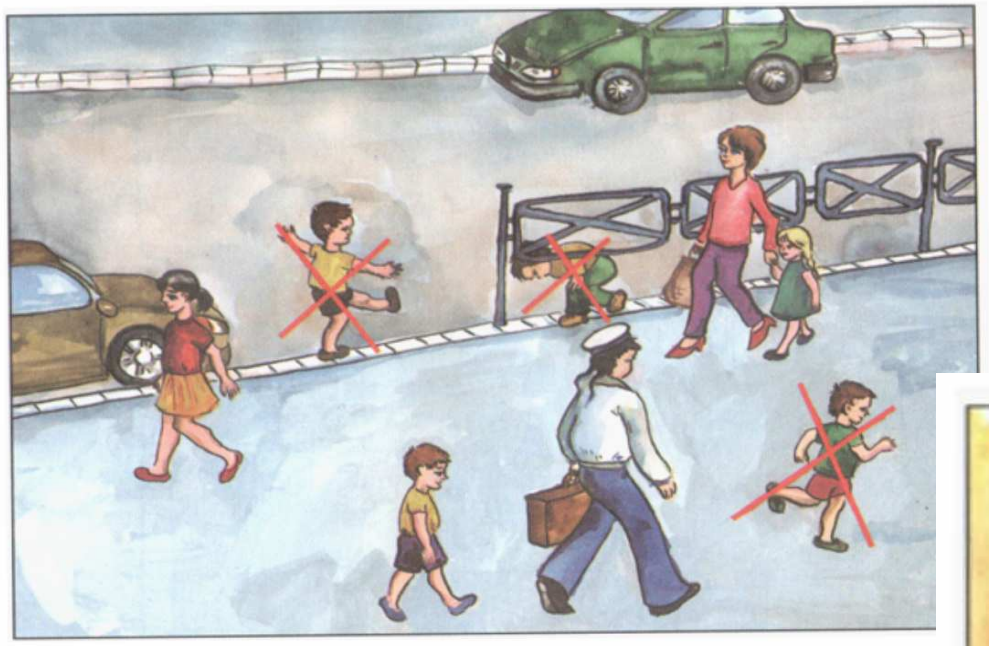

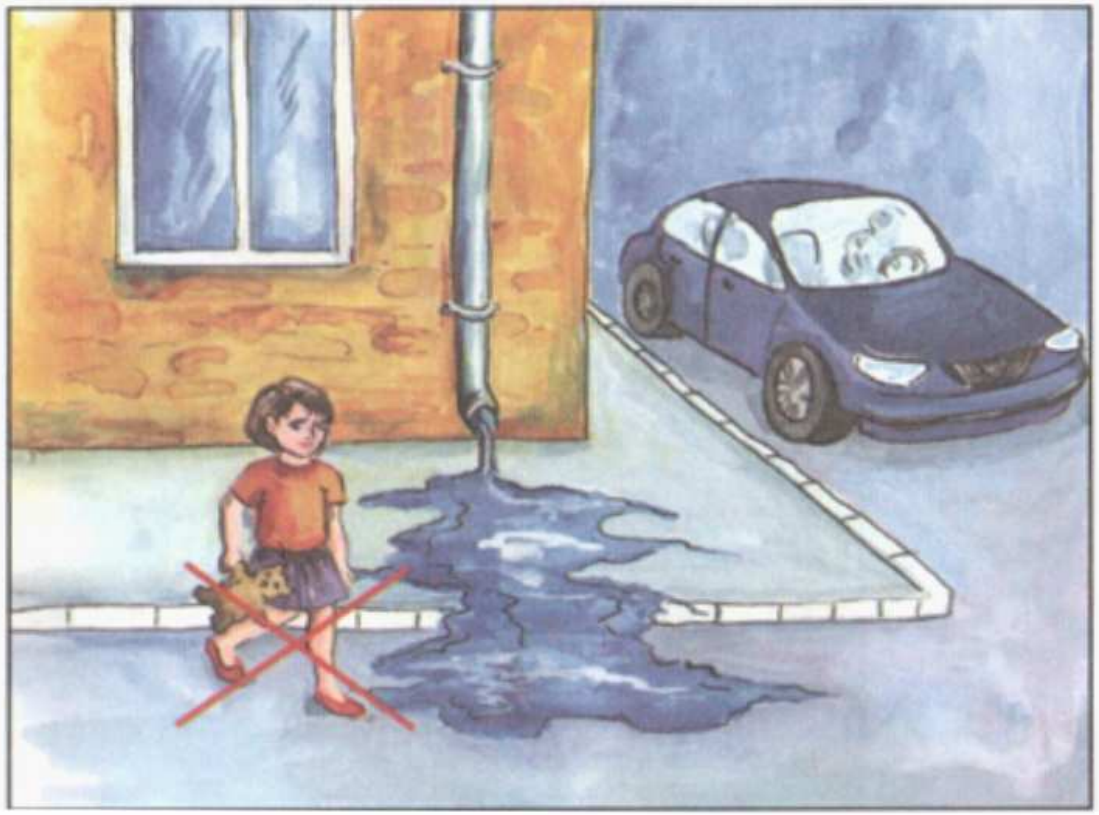

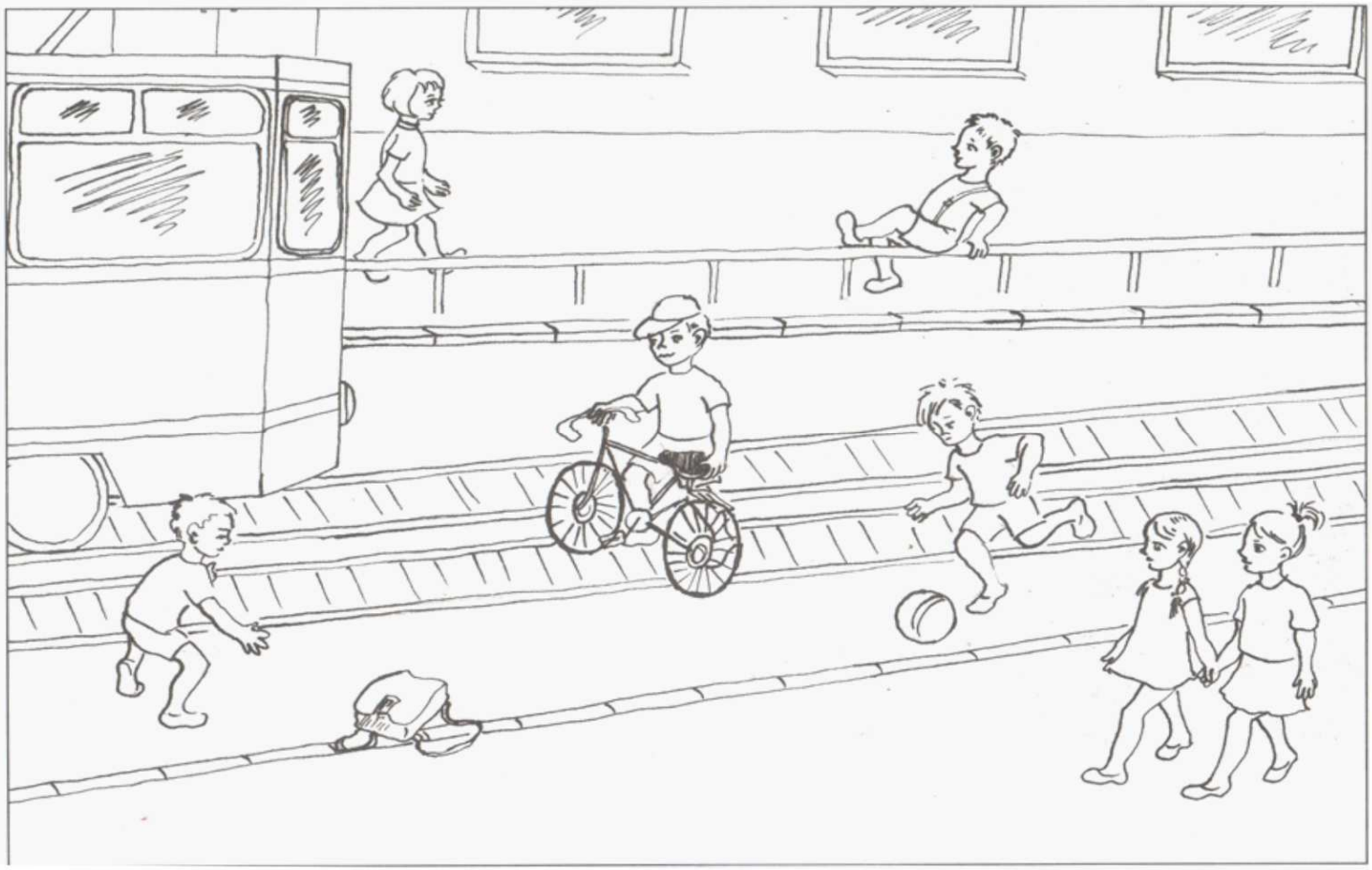

Рассмотри рисунок. Найди на рисунке детей, нарушающих правила дорожного движения. Зачеркни нарушителей красным карандашом

Светофоры

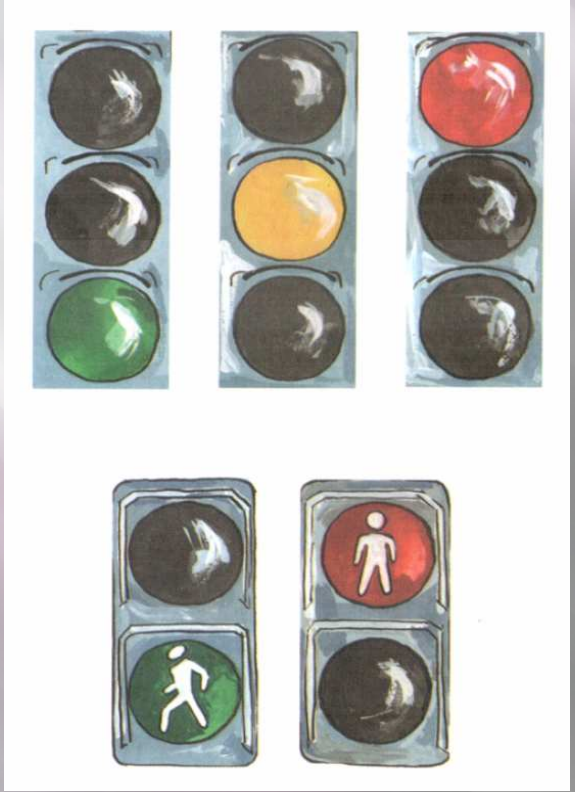

- Транспортный
- Пешеходный

Раскрась сигналы транспортного и пешеходного

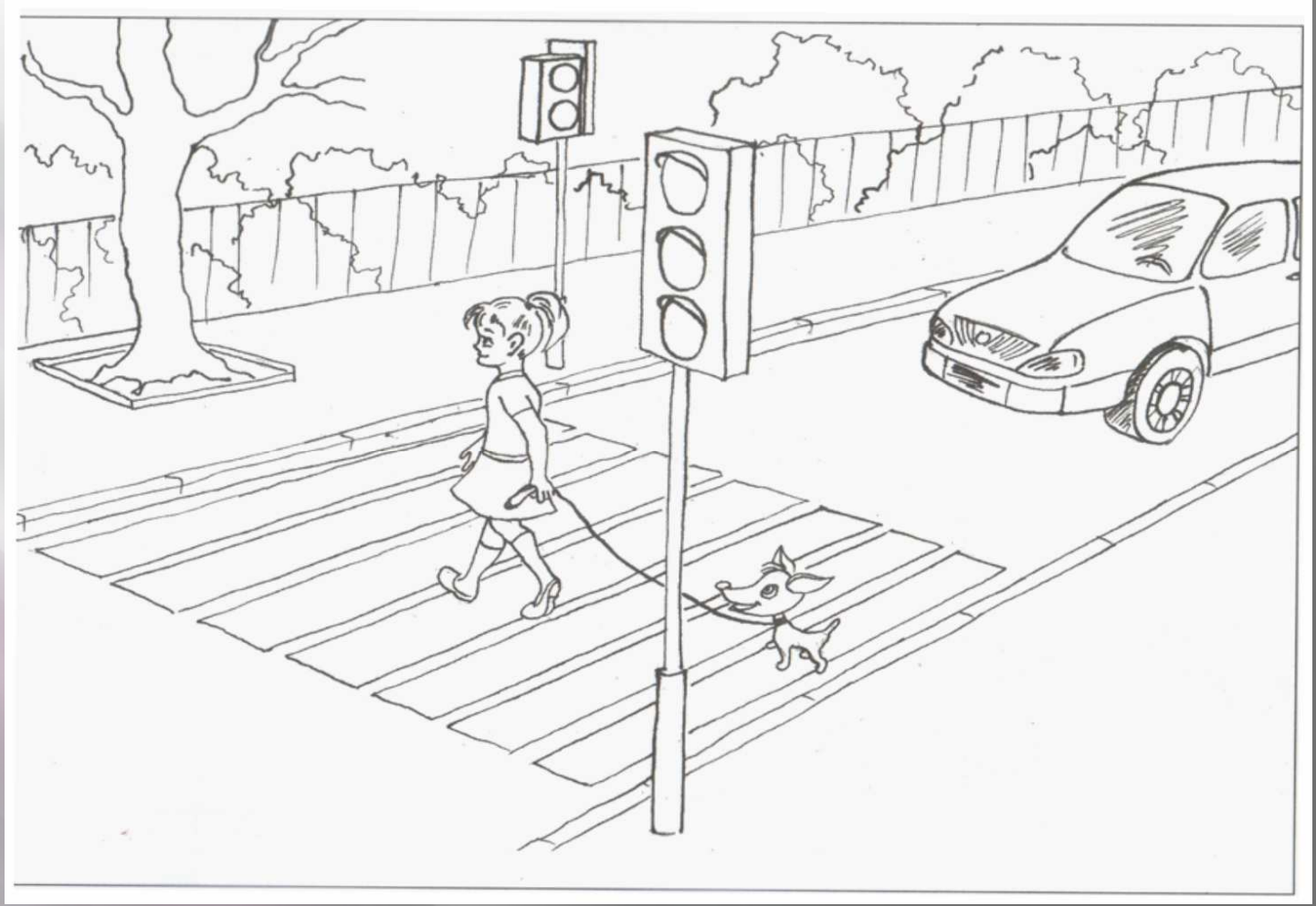

Пешеходный переход

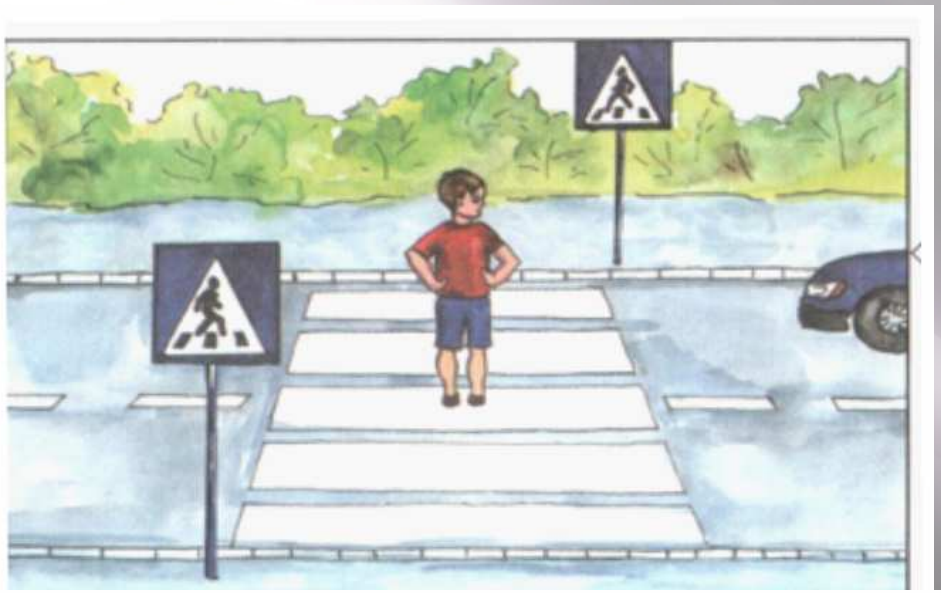

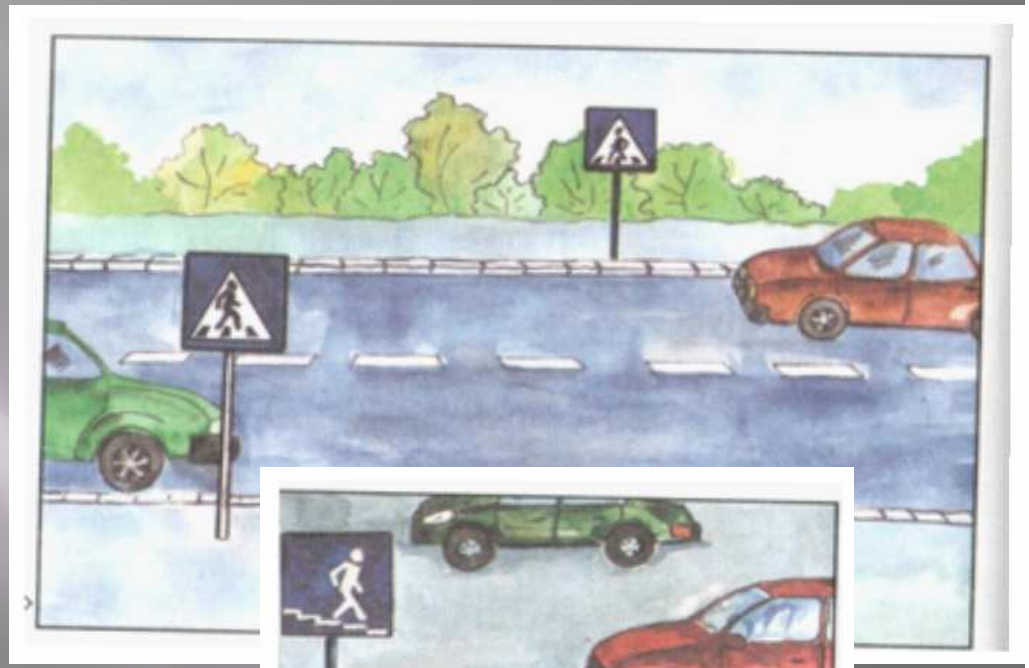

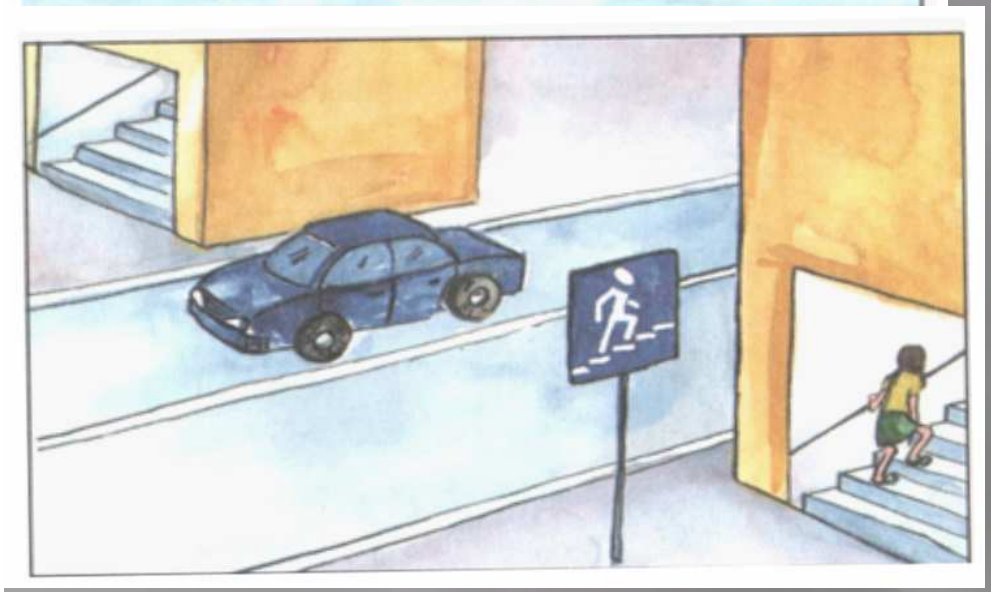

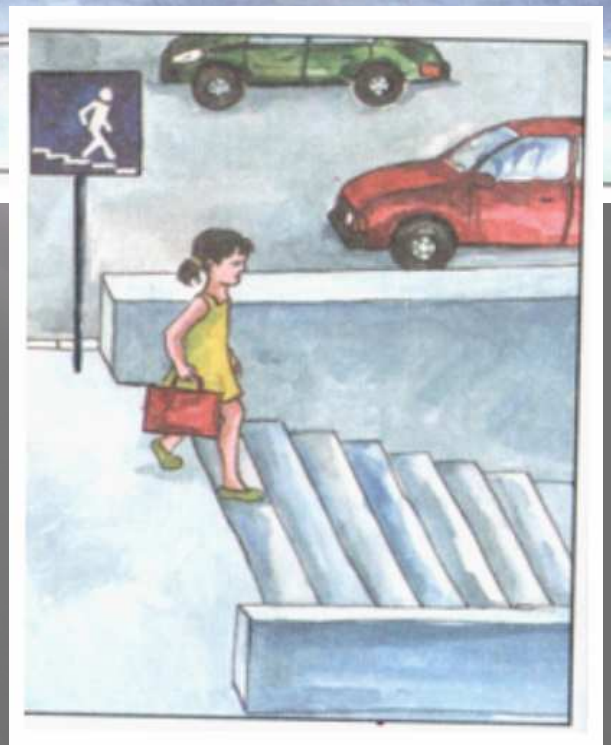

Соедини каждый знак со своей картинкой

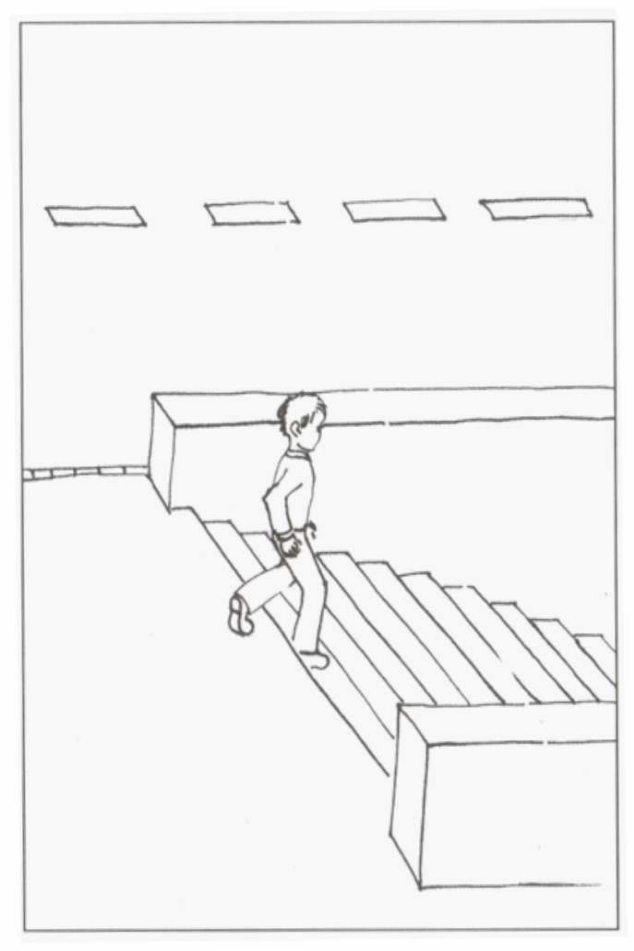

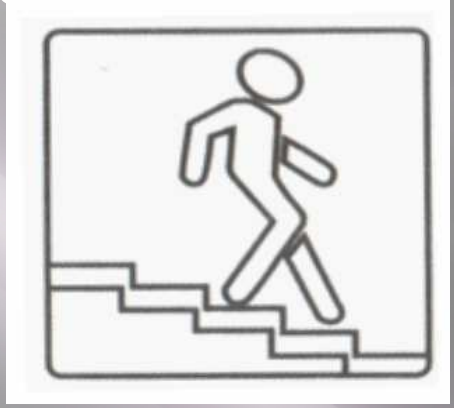

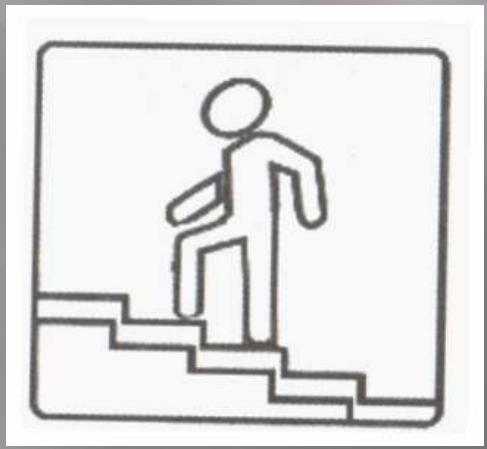

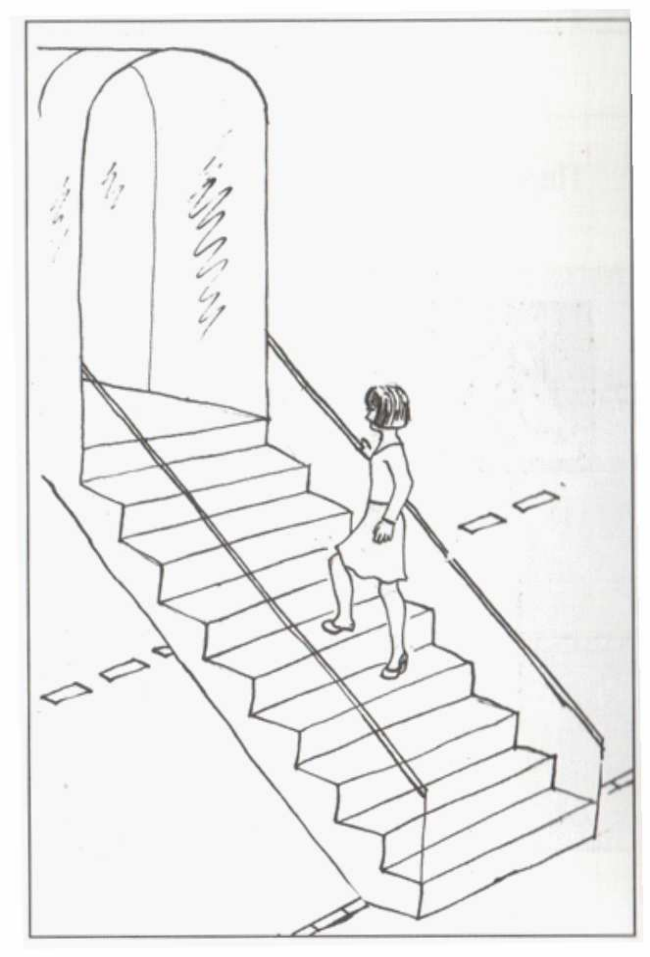

Переход дороги с односторонним движением

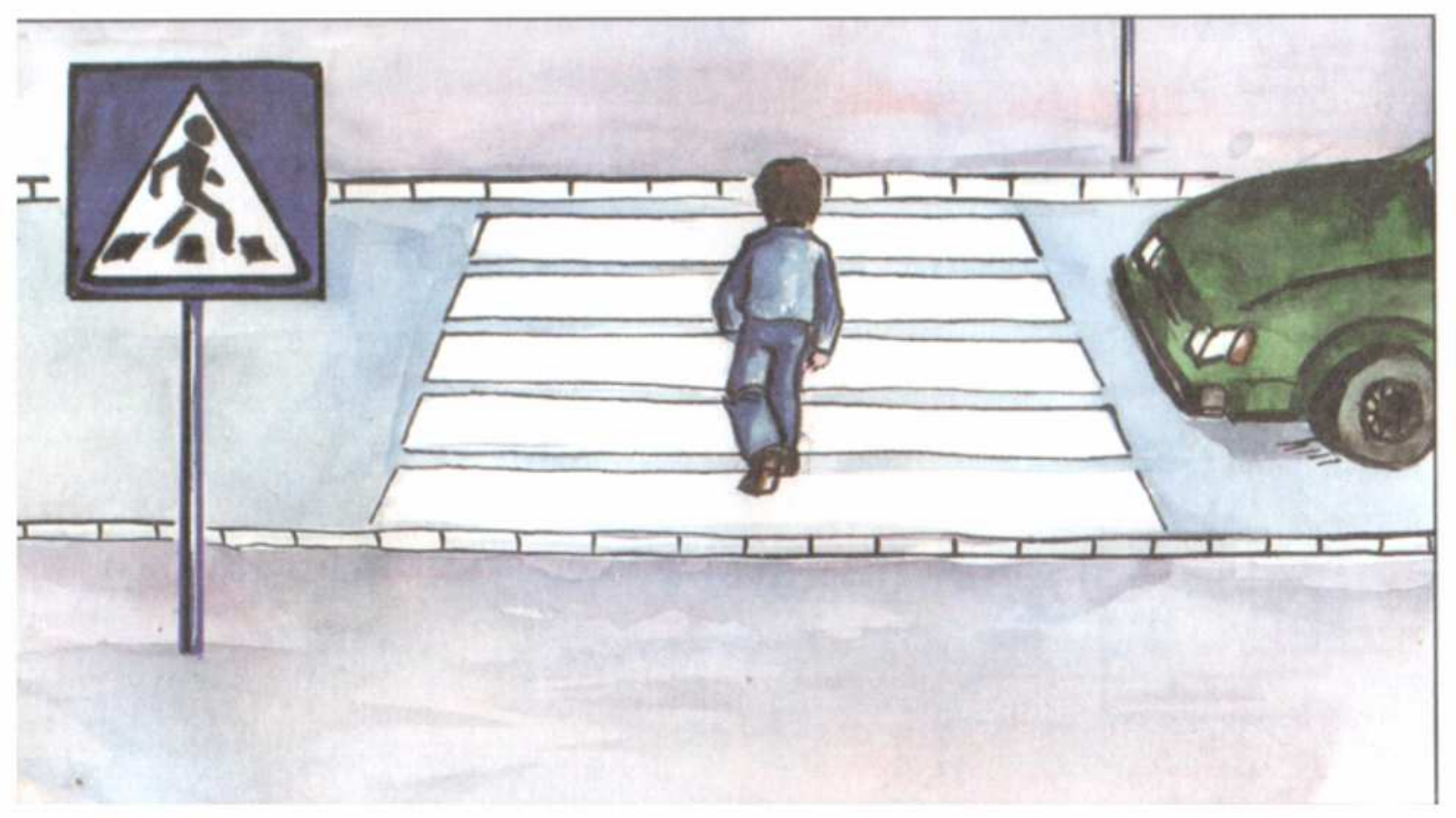

Раскрась тот рисунок, где пешеход правильно переходит дорогу с односторонним движением

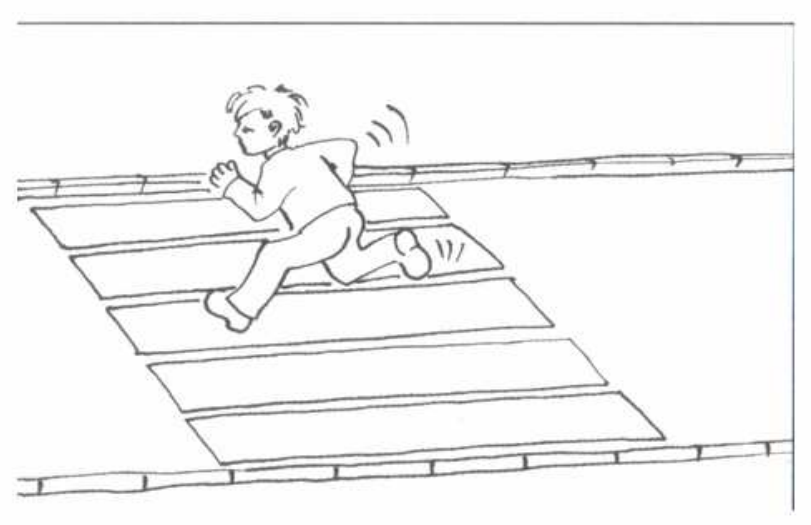

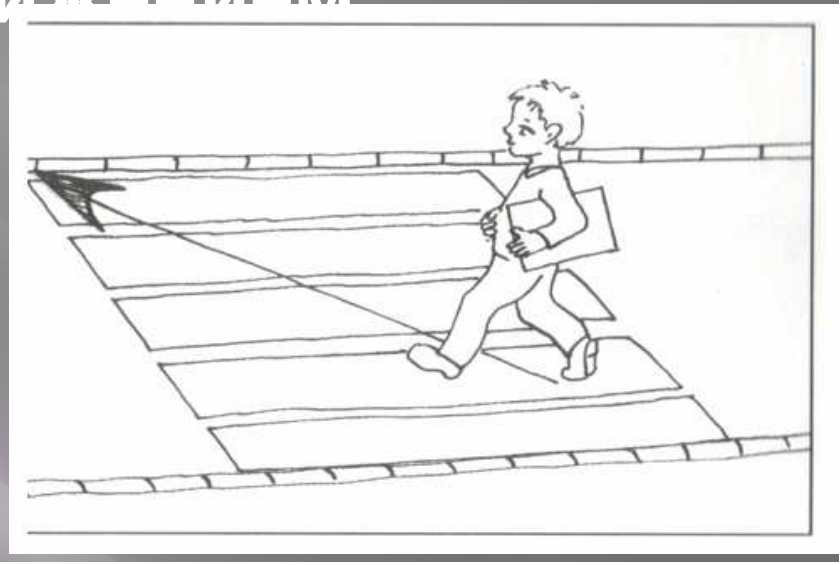

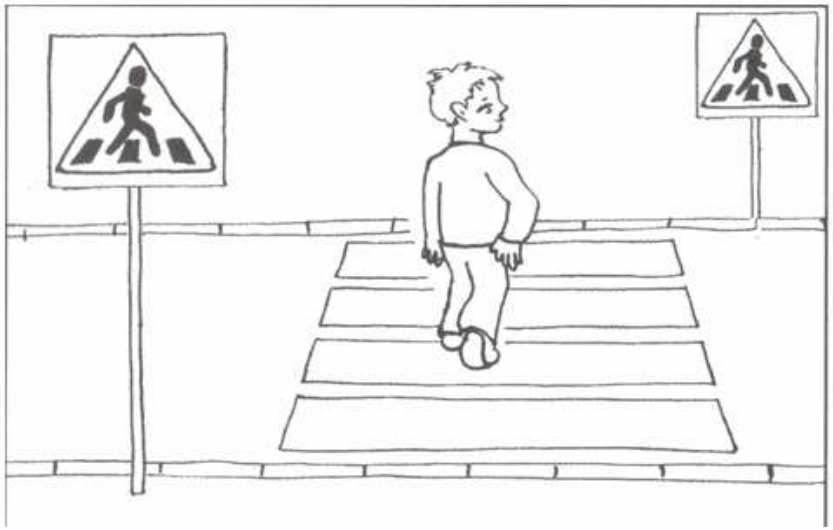

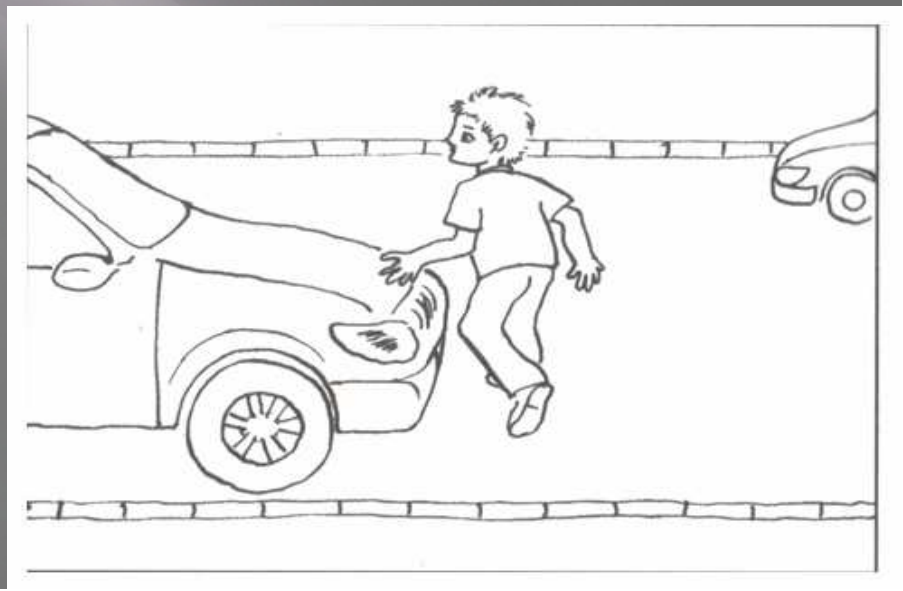

Переход дороги с двусторонним движением без светофора

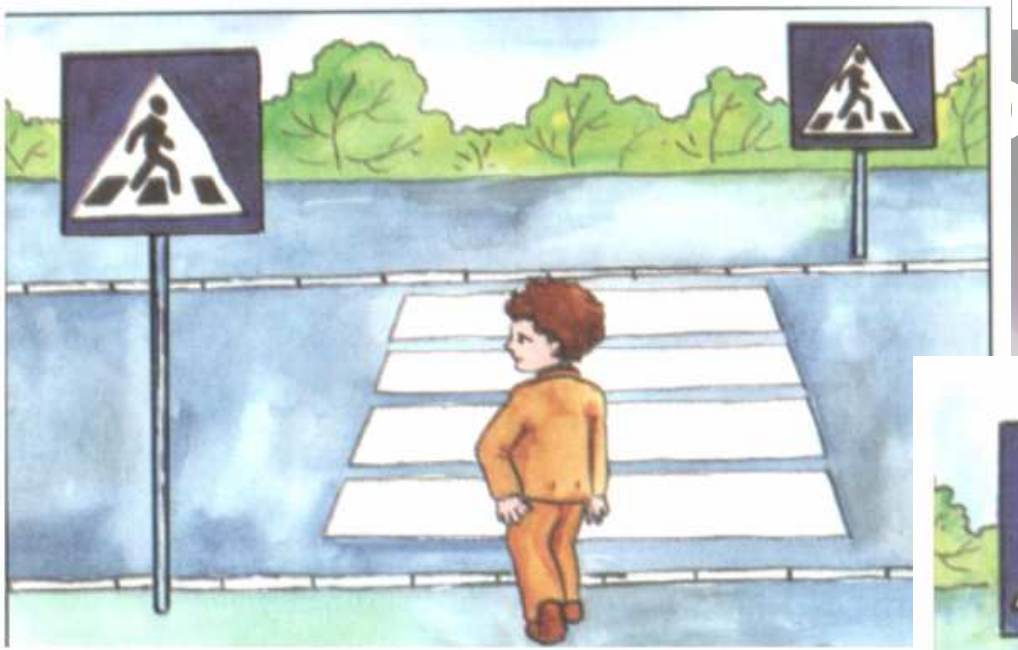

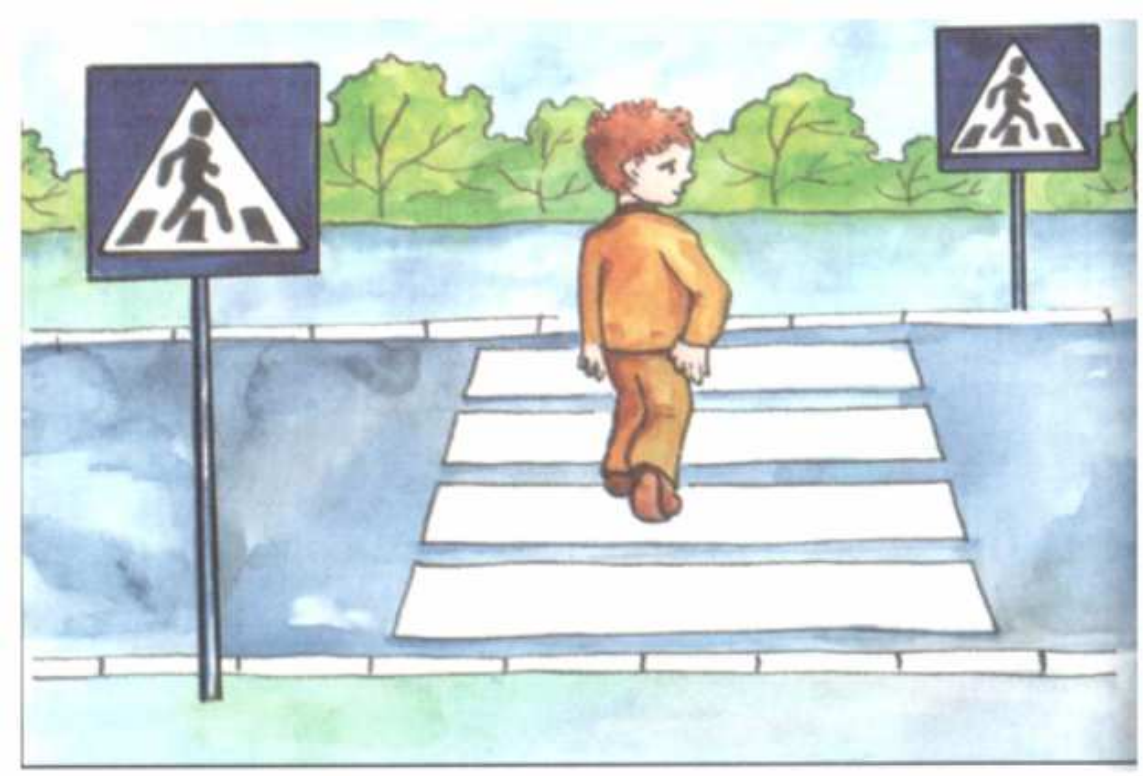

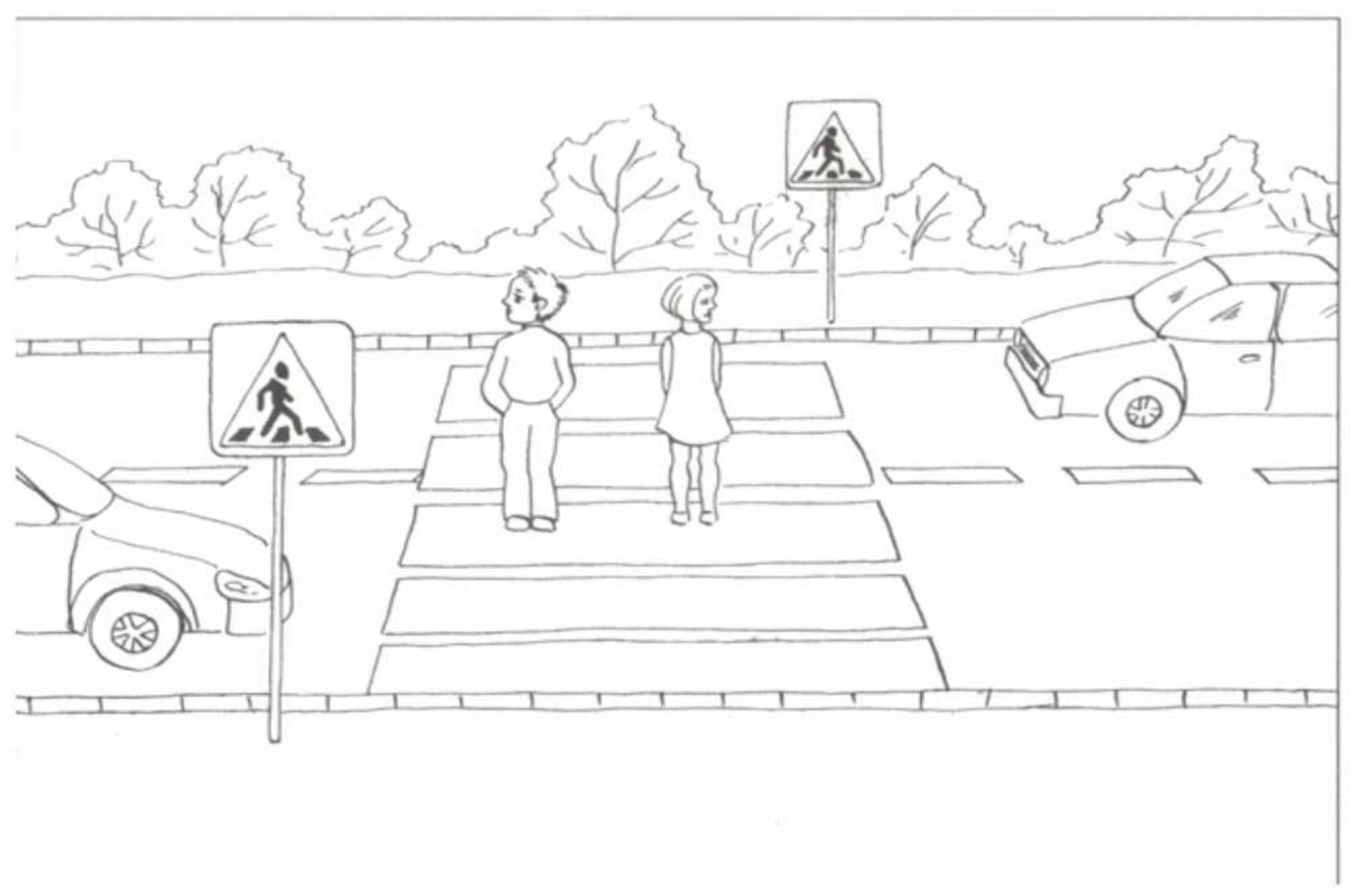

Подумай, в какую сторону должен посмотреть пешеход, дойдя до середины дороги. Кто их пешеходов посмотрел в

Переход дороги со светофором

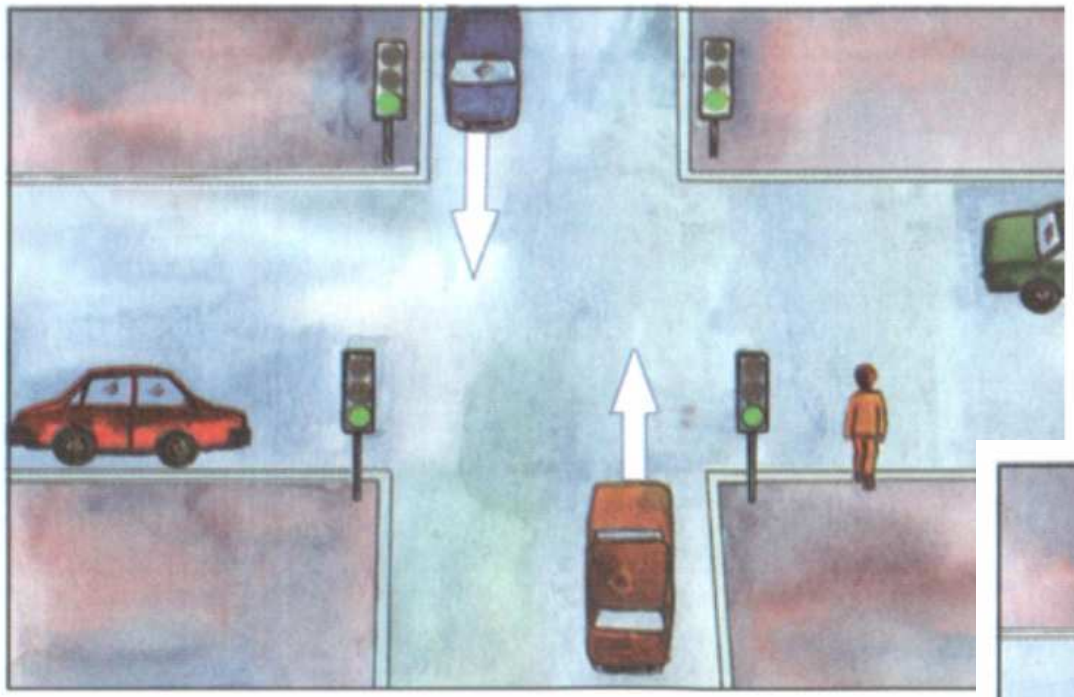

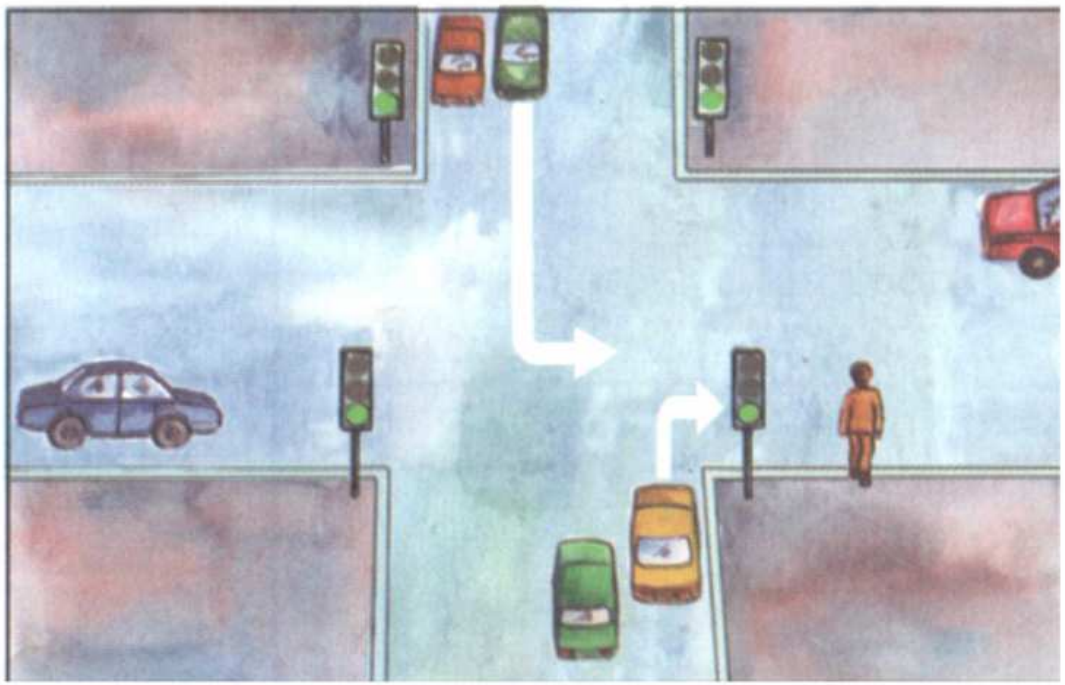

Рассмотри дорожную ситуацию и раскрась сигналы

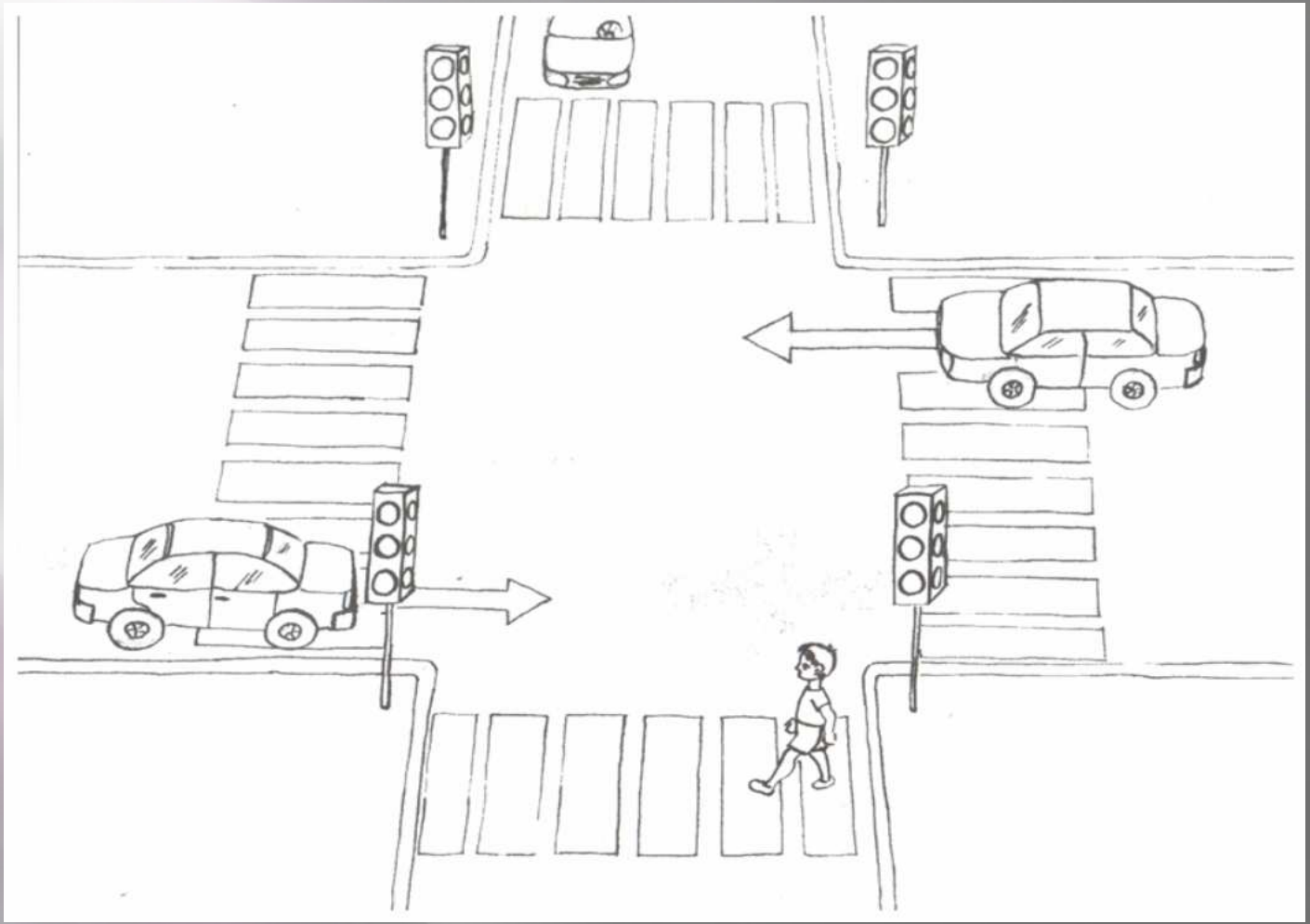

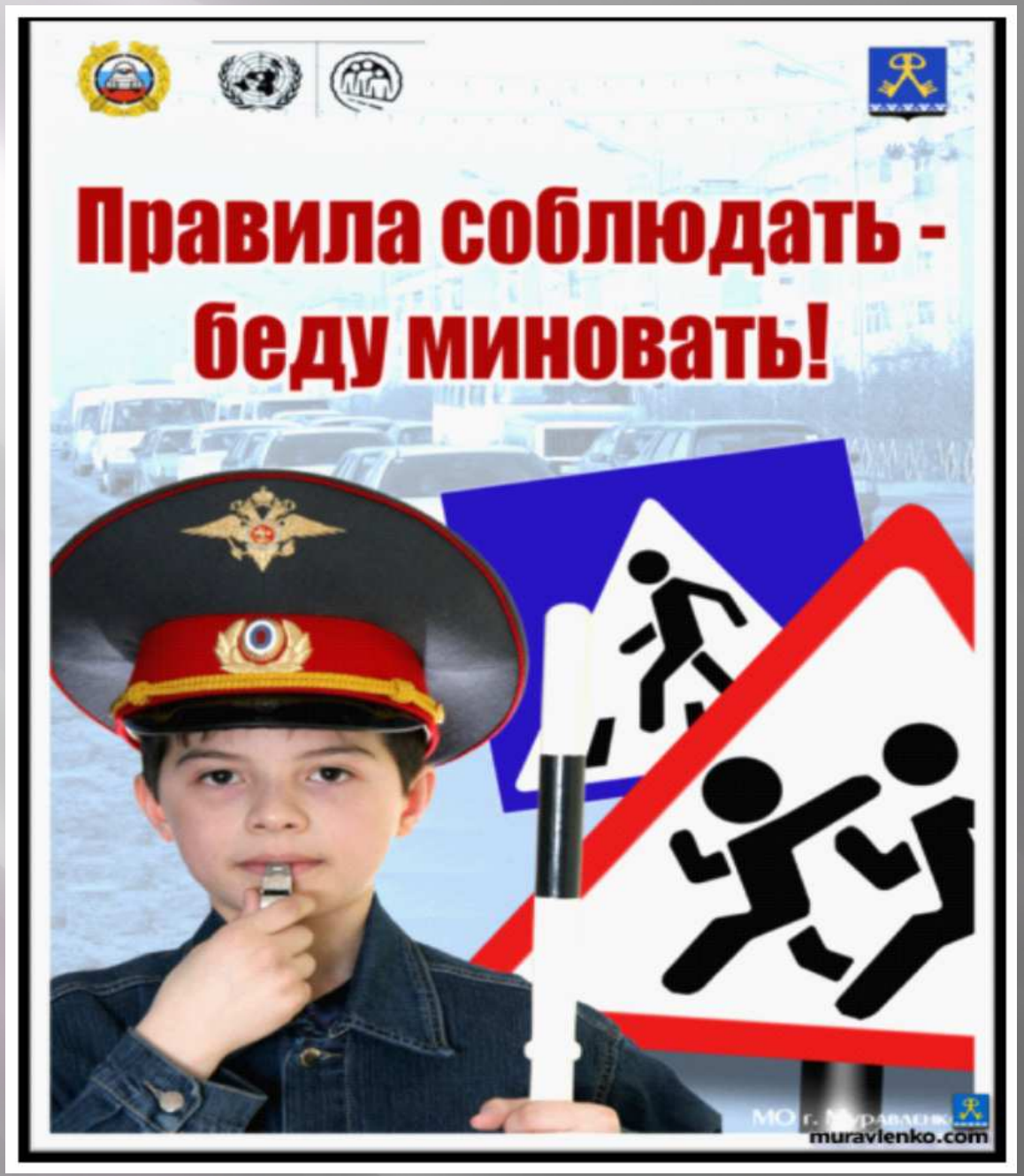
Правила соблюдать -
беду миновать!
muravlenko.com